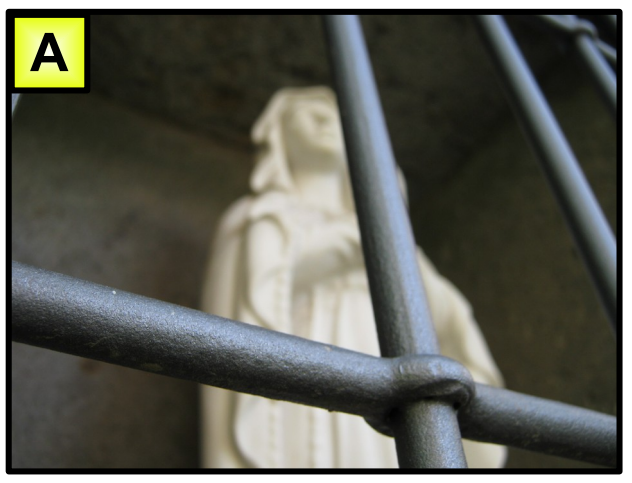

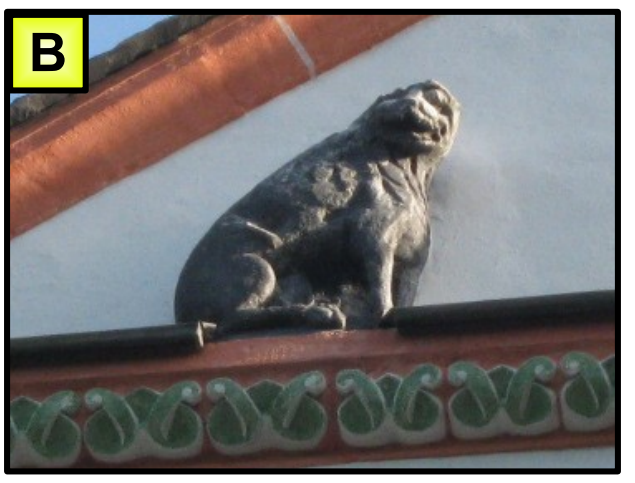

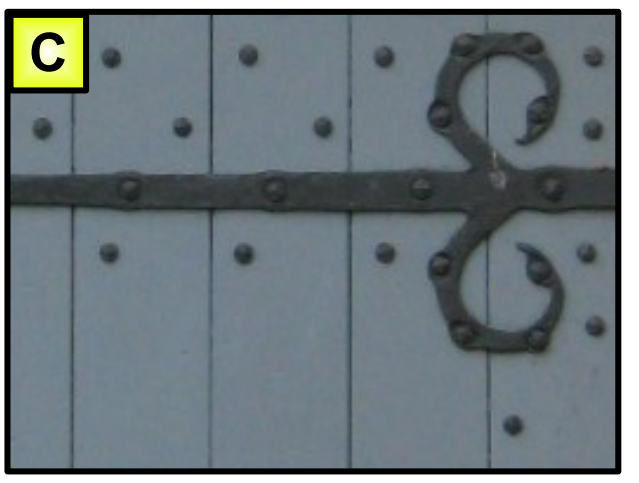

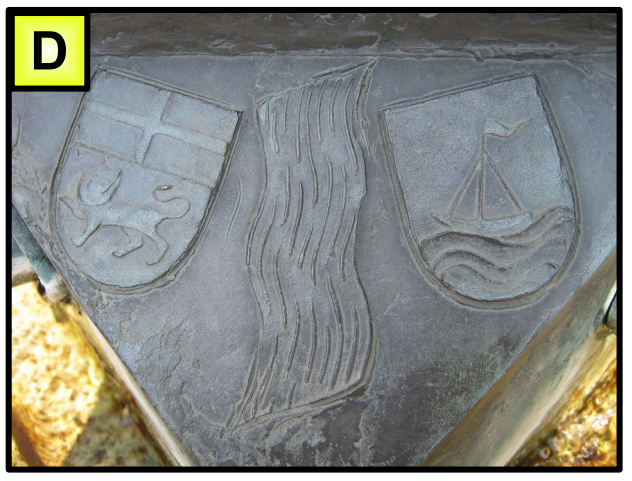

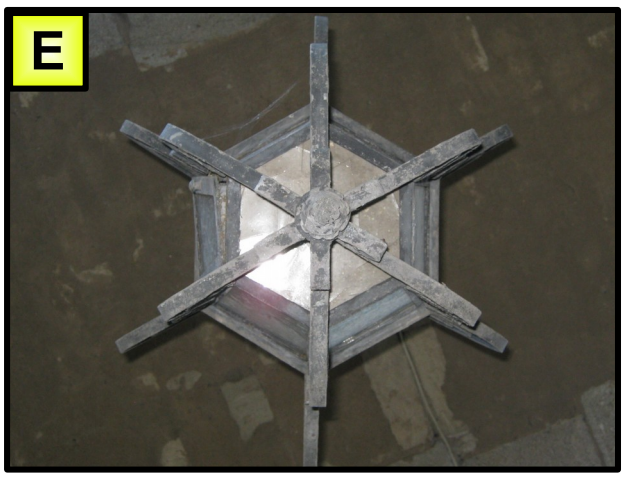

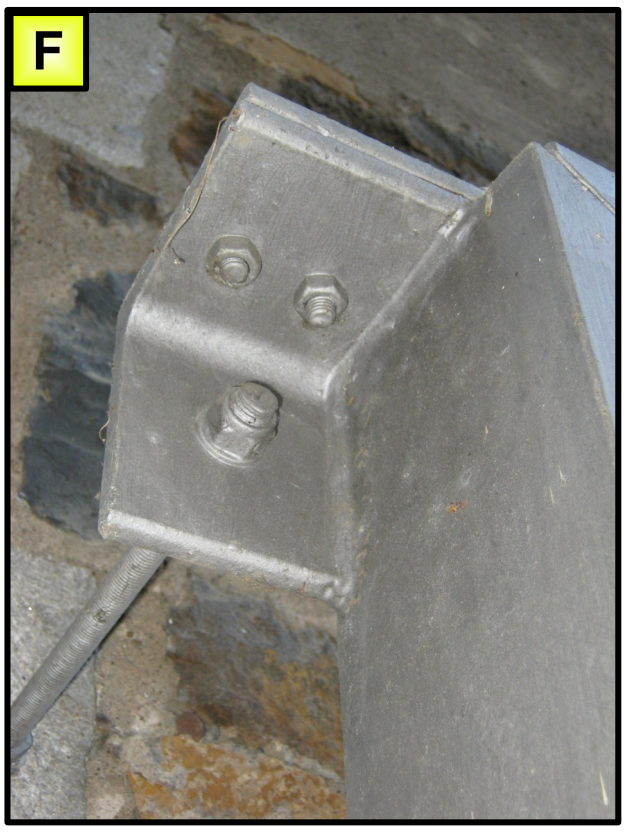

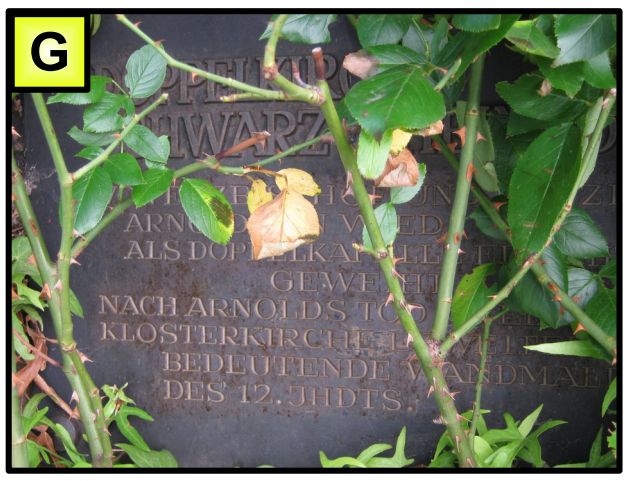

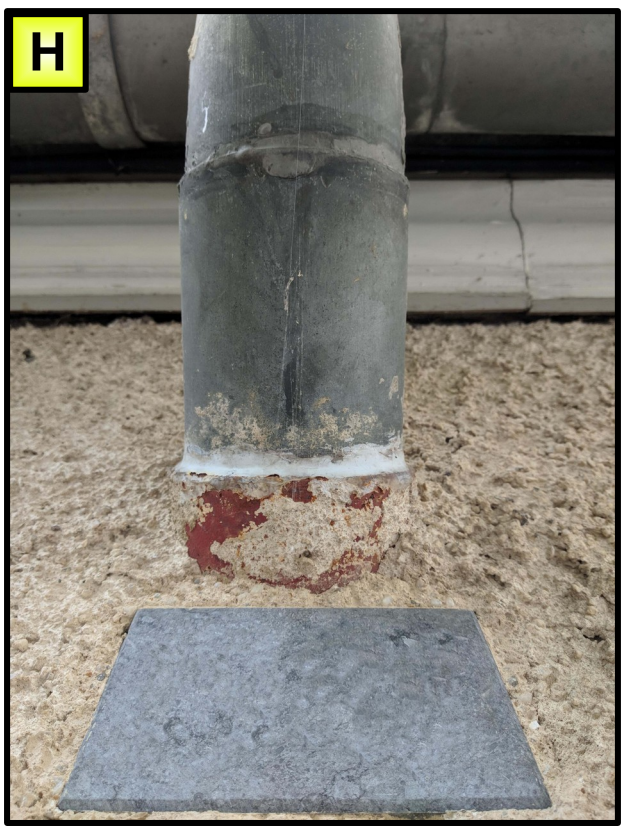

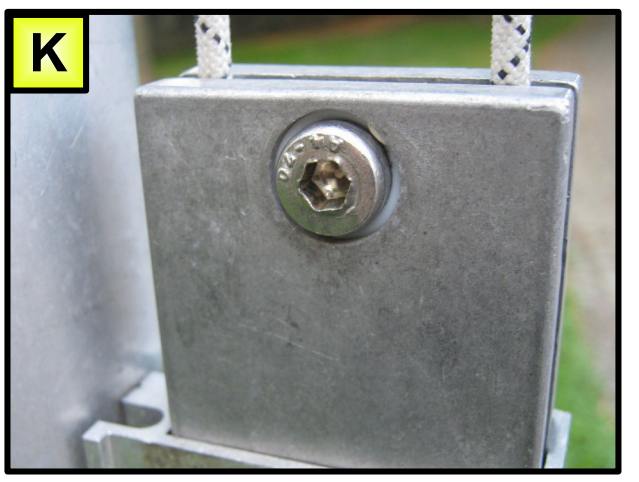

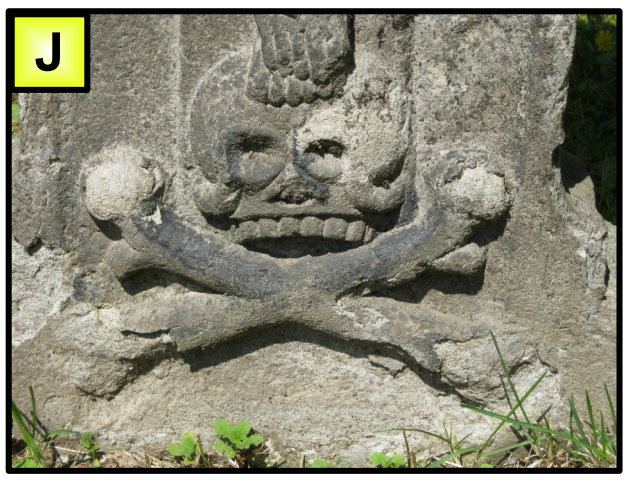

Suche folgende Objekte und beantworte die Fragen dazu:

Dann Folgendes ausrechnen (ggf. mit Taschenrechner im Handy oder GPS-Gerät!):

A × (B + C + D + E + F + G + H + J + K)

7-

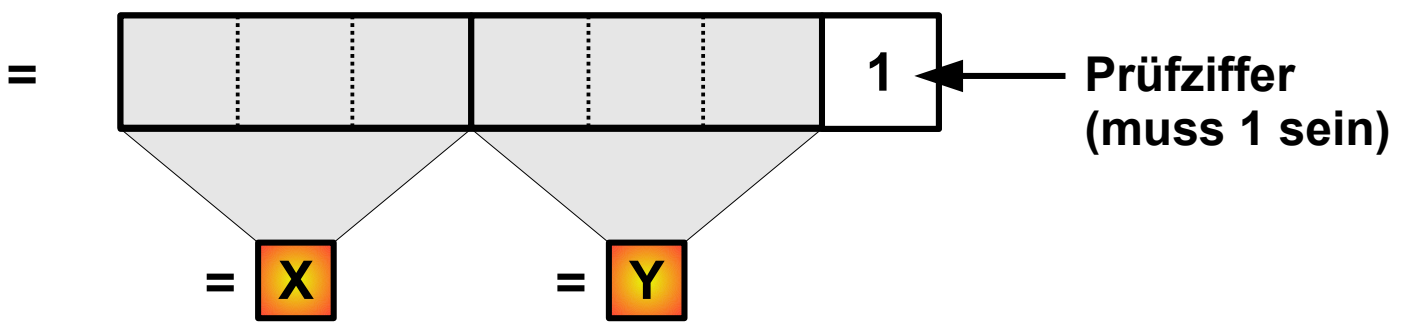

stelliges Ergebnis eintragen:

Hier liegt der Cache:

```
N   50° 45.(653-X)'
E 007° 06.(992-Y)'
```

Wenn ein Ergebnis weniger als 3 Stellen hat, Null(en) vorne anhängen!